**1.**

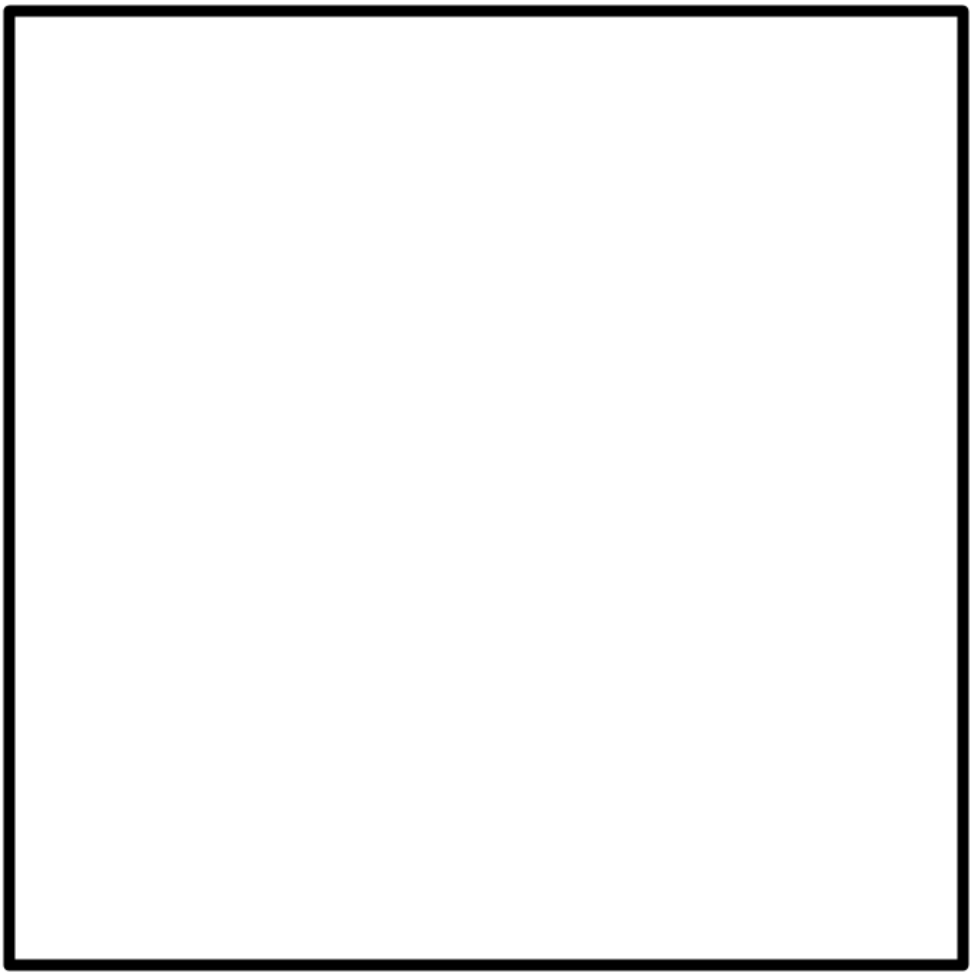

Dela upp en kvadrat i sju mindre kvadrater. De mindre kvadraterna kan vara olika stora.

**2.**

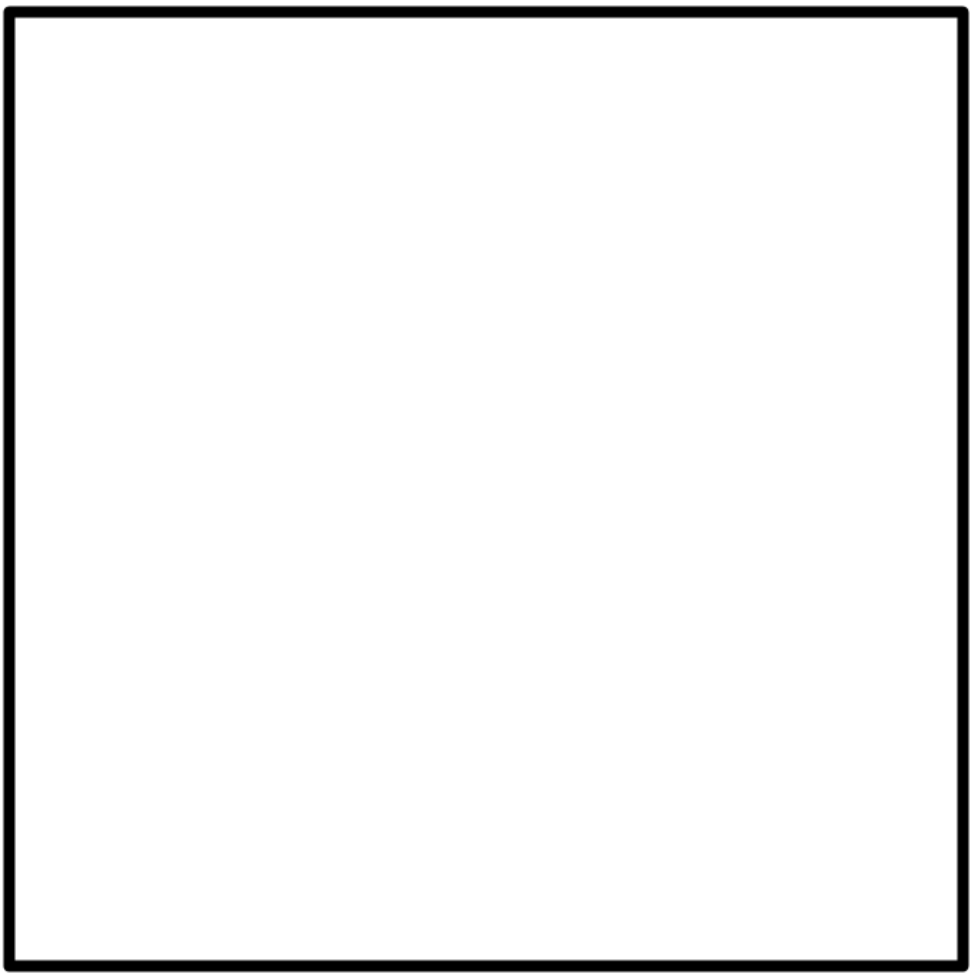

Dela upp kvadraten i två olika stora delar, så att man kan bygga ihop de delarna till en triangel.

**3.**

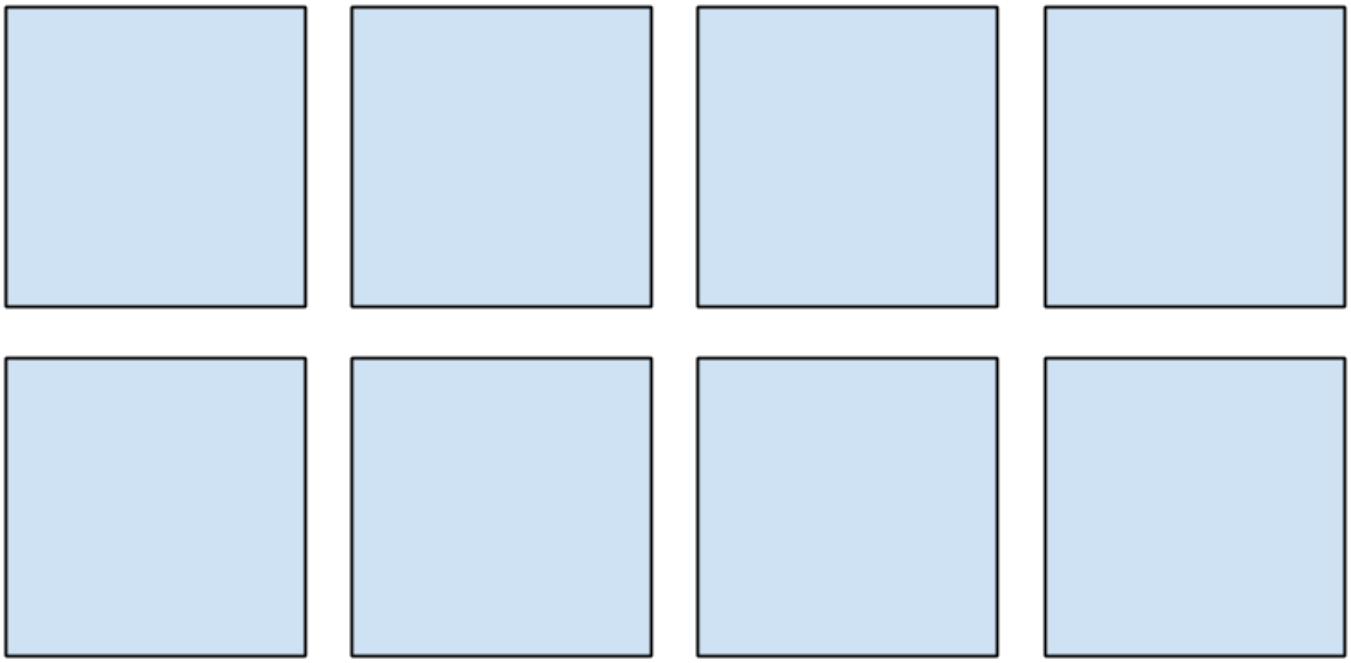

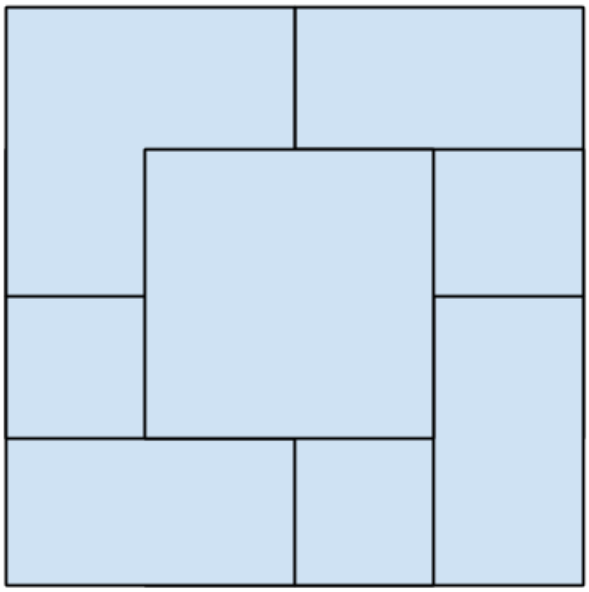

Lägg de små kvadraterna på varandra i en viss ordning, så att mönstret nedan bildas i slutet.

**4.** Magisk kvadrat. Sätt ut siffrorna 1 till 9 i rutorna så att summan i varje rad, varje kolumn och varje diagonal (med tre rutor) blir densamma.

| | | |
|---|---|---|
| | | |
| | | |
| | | |

**5.** Vad är summan $1 + 3 + 5 + 7 + 9 + 11 + \cdots + 19$ lika med?